قدم یار

قدم به قدم، همراه دانشجو...

WWW.GhadamYar.Com

جامع ترین و به‌روزترین پرتال دانشجویی کشور (پرتال دانش)

با ارائه خدمات رایگان، تحصیلی، آموزشی، رفاهی، شغلی و...

برای دانشجویان

۱) راهنمای ارتقاء تحصیلی. (کاردانی به کارشناسی، کارشناسی به ارشد و ارشد به دکتری)
۲) ارائه سوالات کنکور مقاطع مختلف سالهای گذشته، همراه پاسخ، به صورت رایگان
۳)معرفی روش‌های مقاله و پایان‌نامه نویسی و ارائه پکیج‌های آموزشی مربوطه
۴)معرفی منابع و کتب مرتبط با کنکورهای تحصیلی (کاردانی تا دکتری)
۵) معرفی آموزشگاه‌ها و مراکز مشاوره تحصیلی معتبر
۶)ارائه جزوات و منابع رایگان مرتبط با رشته‌های تحصیلی
۷)راهنمای آزمون های حقوقی به همراه دفترچه سوالات سالهای گذشته (رایگان)
۸)راهنمای آزمون های نظام مهندسی به همراه دفترچه سوالات سالهای گذشته (رایگان)
۹)آخرین اخبار دانشجویی، در همه مقاطع، از خبرگزاری های پربازدید
۱۰)معرفی مراکز ورزشی، تفریحی و فروشگاه‌های دارای تخفیف دانشجویی
۱۱)معرفی همایش‌ها، کنفرانس‌ها و نمایشگاه‌های ویژه دانشجویی
۱۲)ارائه اطلاعات مربوط به بورسیه و تحصیل در خارج و معرفی شرکت‌های معتبر مربوطه
۱۳)معرفی مسائل و قوانین مربوط به سربازی، معافیت تحصیلی و امریه
۱۴)ارائه خدمات خاص ویژه دانشجویان خارجی
۱۵)معرفی انواع بیمه‌های دانشجویی دارای تخفیف
۱۶)صفحه ویژه نقل و انتقالات دانشجویی
۱۷)صفحه ویژه ارائه شغل های پاره وقت، اخبار استخدامی
۱۸)معرفی خوابگاه‌های دانشجویی معتبر
۱۹)دانلود رایگان نرم افزار و اپلیکیشن های تخصصی و...
۲۰)ارائه راهکارهای کارآفرینی، استارت آپ و...
۲۱)معرفی مراکزتایپ، ترجمه، پرینت، صحافی و ... به صورت آنلاین
۲۲)راهنمای خریدآنلاین ارزی و معرفی شرکت های مطرح
۲۳) .....

WWW.GhadamYar.Ir WWW.PortaleDanesh.com WWW.GhadamYar.Org

۰۹۱۲ ۳۰ ۹۰ ۱۰۸ باما همراه باشید... ۰۹۱۲ ۰۹ ۰۳ ۸۰۱

www.GhadamYar.com

آزمونهای ناپارامتری:

– معادل ناپارامتری آزمون فرض در مورد میانگین های دو جامعه :

۱- آزمون من- ویتنی

زمانی که بخواهیم دو جامعه مستقل را به شیوه ناپارامتری آزمون و مقایسه کنیم, از آزمون من- ویتنی استفاده می کنیم .

مثال : در یک بررسی می‌خواهیم ببینیم که آیا میزان علاقهٔ آقایان و خانمها به آشپزی یکسان است یا خیر؟ بدین منظور داده‌های زیر را از طریق پرسشنامه و دادن رتبه به میزان علاقهٔ افراد به آشپزی بدست آورده‌ایم:

خانمها	۵	۴	۴	۳	۵	۴	۳	۴	۵	۴
آقایان	۲	۳	۱	۲	۳	۵	۳	۴	۳	۲

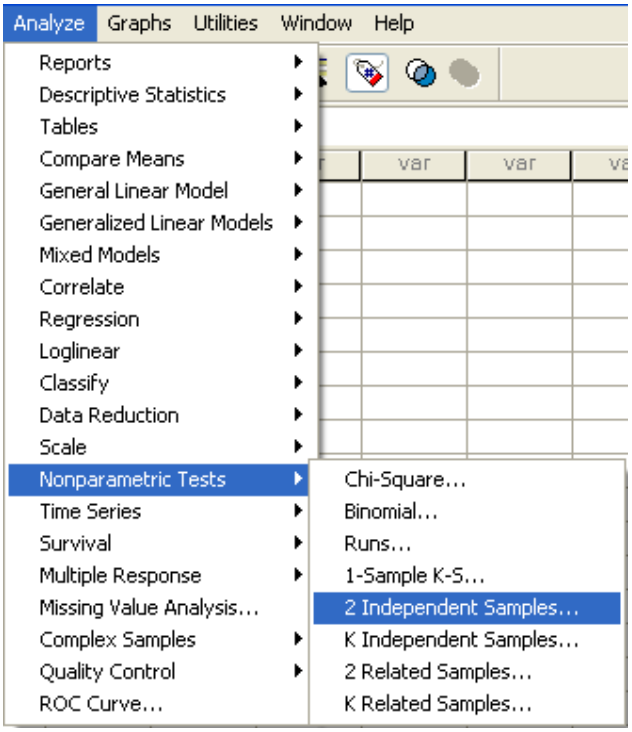

برای انجام این مثال مسیر زیر را طی کنید:

www.GhadamYar.com

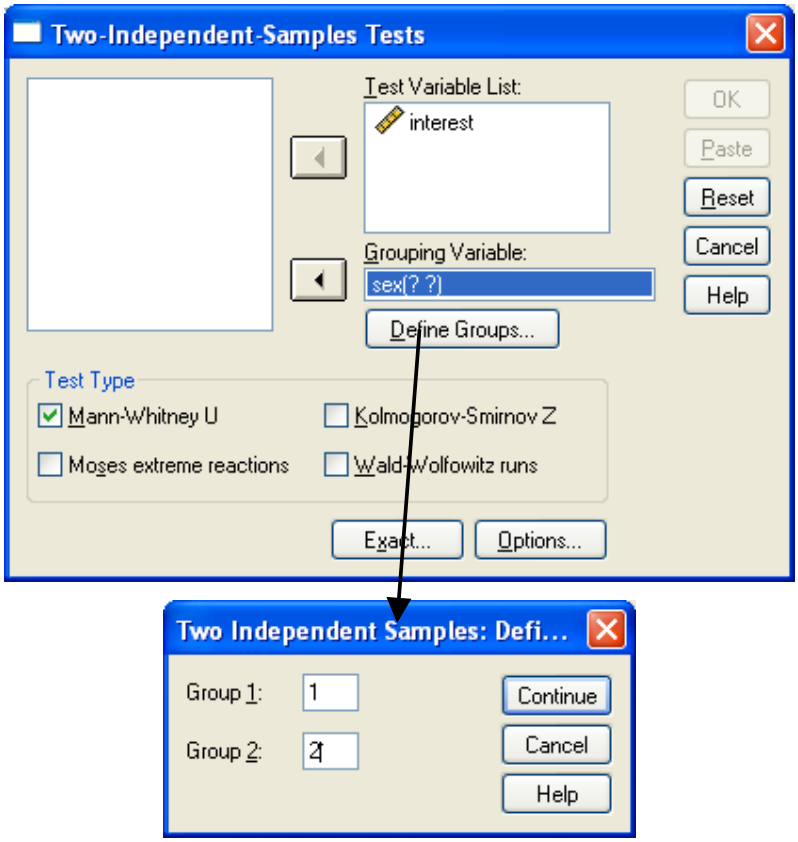

متغیر مورد آزمون را به قسمت Test variable list ببرید و متغیری که گروهبندی را مشخص می کند به قسمت Grouping variable ببرید و مانند قبل گروهها را برای آن تعریف کنید.

بر دکمه **continue** کلیک کنید و در قسمت **Test type** گزینه **Mann-Whitney U** را تیک بزنید و پس از آن بر دکمه Ok کلیک کرده تا خروجی به صورت زیر ظاهر گردد.

www.GhadamYar.com

Mann-Whitney Test

Ranks

	sex	N	Mean Rank	Sum of Ranks
interest	۱,۰۰	۱۰	۱۳,۸۰	۱۳۸,۰۰
	۲,۰۰	۱۰	۷,۲۰	۷۲,۰۰
	Total	۲۰		

Test Statistics[b]

	interest
Mann-Whitney U	۱۷,۰۰۰
Wilcoxon W	۷۲,۰۰۰
Z	-۲,۵۷۷
Asymp. Sig. (۲-tailed)	.۰۱۰
Exact Sig. [۲*(۱-tailed Sig.)]	.۰۱۱[a]

a. Not corrected for ties.

b. Grouping Variable: sex

تذکر : در استفاده از آزمون من- ویتنی توجه داشته باشید که مقیاس اندازه گیری نمونه ها باید رتبه ای (با تعداد مقوله های کم) و یا فاصله ای باشد.

۲- آزمون های علامت, ویلکاکسون(آزمون رتبهٔ علامت دار) و مک نمار:

زمانی که بخواهیم میانگینهای نمونه های جفتی(زوجی) را از طریق آزمونهای ناپارامتری مقایسه و آزمون کنیم, از آزمون های **علامت, ویلکاکسون, و مک نمار** استفاده می کنیم. اما هر یک از این سه آزمون فرقهایی با یکدیگر دارند.

مثال (آزمون علامت و ویلکاکسون): می خواهیم مثال مربوط به وزن دانش آموزان (حاصل انجام یک ماده ورزش مرتب) را با استفاده از آزمون های ناپارامتری آزمون کنیم.

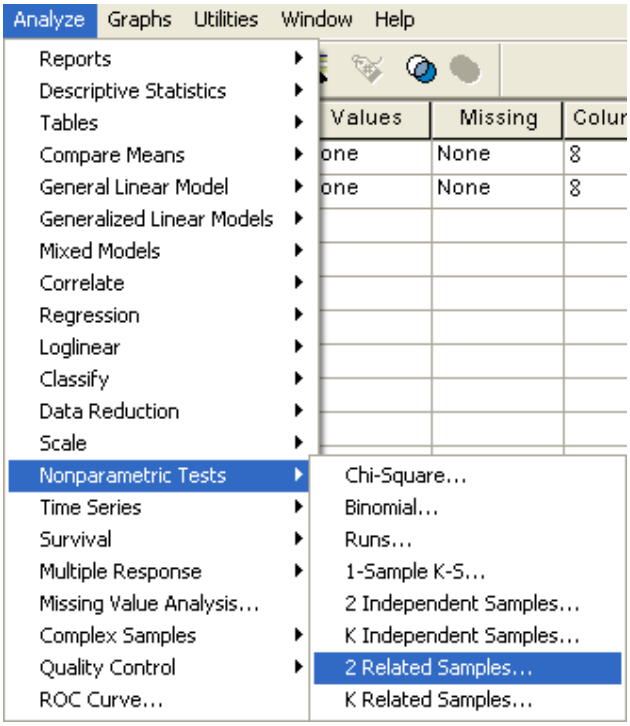

برای این کار مسیر زیر را طی کنید:

www.GhadamYar.com

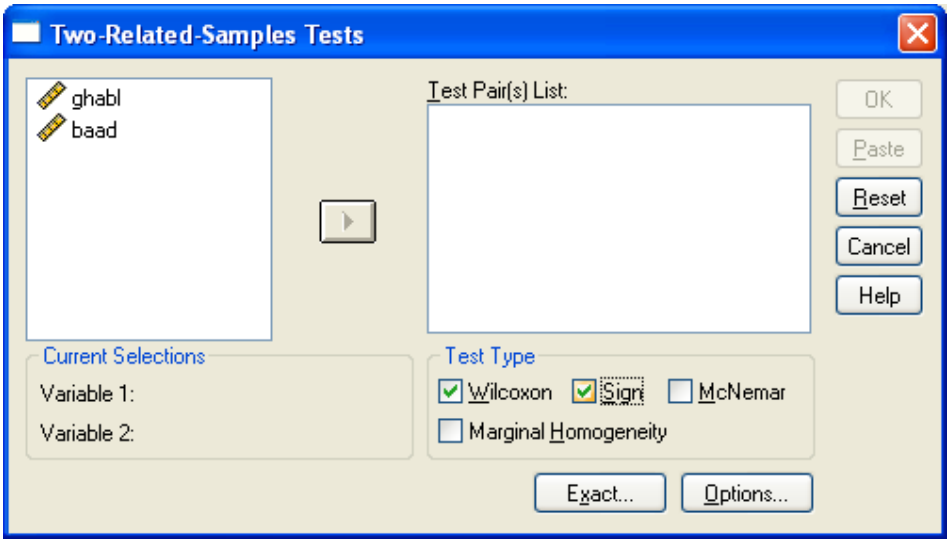

تا کادر مکالمه ای زیر باز شود .مانند حالت پارامتری دو متغیر ghabl و baad را انتخاب و آنها را به قسمت Test Pair(s) list منتقل کنید. در قسمت Test type گزینه های Wilcoxon و Sign را تیک دار کنید .

Ok را کلیک کنید تا نتایج بصورت زیر برای شما ظاهر شود :

www.GhadamYar.com

Wilcoxon Signed Ranks Test

Ranks

		N	Mean Rank	Sum of Ranks
baad - ghabl	Negative Ranks	7[a]	4.79	33.50
	Positive Ranks	1[b]	2.50	2.50
	Ties	0[c]		
	Total	8		

a. baad < ghabl

b. baad > ghabl

c. baad = ghabl

Test Statistics[b]

	baad - ghabl
Z	-2.200[a]
Asymp. Sig. (2-tailed)	.028

a. Based on positive ranks.

b. Wilcoxon Signed Ranks Test

Sign Test

Frequencies

		N
baad - ghabl	Negative Differences[a]	7
	Positive Differences[b]	1
	Ties[c]	0
	Total	8

a. baad < ghabl

b. baad > ghabl

c. baad = ghabl

Test Statistics[b]

	baad - ghabl
Exact Sig. (2-tailed)	.070[a]

a. Binomial distribution used.

b. Sign Test

www.GhadamYar.com

تذکر: در مقایسه های زوجی در صورتی که دادهٔ پرت داشتیم (از نمودار پراکنش دو متغیر استفاده کنید) یا نمی توانستیم از آزمون t زوجی استفاده کنیم, می توانیم از روشهای ناپارامتری جهت آنالیز استفاده کنیم. توجه داشته باشید که آزمون علامت نسبت به داده های پرت کاملا ایمن است, در حالی که آزمون ویلکاکسون اینگونه نیست. (فرق آزمونهای علامت و ویلکاکسون)

تذکر: توجه داشته باشید که در آزمون های ویلکاکسون و علامت الزامی در مورد شکل توزیع نداریم ولی متغیر مورد بررسی می باید که پیوسته باشد.

مثال (آزمون مک نمار) :

یک محقق نظر افراد را در مورد موافق یا مخالف بودن افراد نسبت به یک کاندیدا را در قبل و بعد از سخنرانی مورد بررسی قرار می دهد. داده های حاصل به صورت زیر است:

بعد از انجام سخنرانی / قبل از انجام سخنرانی	موافق	مخالف
موافق	۲۰	۶۰
مخالف	۱۰	۱۰

می خواهیم بدانیم که آیا نظر افراد در دو وضعیت متفاوت است یا خیر؟

با استفاده از آزمون مک نمار و بدست آوردن خرجی زیر در SPSS متوانیم نتیجه بگیریم که نگرش افراد در قبل و بعد از سخنرانی متفاوت بوده است.(چرا؟)

McNemar Test

Crosstabs

before & after

before	after 1	after 2
1	20	60
2	10	10

Test Statistics[b]

	before & after
N	100
Chi-Square[a]	34.300
Asymp. Sig.	.000

a. Continuity Corrected

b. McNemar Test

www.GhadamYar.com

تمرین :

در یک مطالعه مربوط به تعیین میزان توانایی تداعی پستانداران به جز انسان, ۱۹ میمون همسن به طور تصادفی به ۲ گروه ۹ و ۱۰ تایی تقسیم می شوند. دو گروه مزبور را برای به خاطر آوردن یک محرک مربوط به صدا, با دو روش آموزش مختلف تعلیم می دهند. نمرات میمون ها در آزمون بعد از آموزش عبارتند از :

روش۱	۱۶۷	۱۴۹	۱۳۷	۱۷۸	۱۷۹	۱۵۵	۱۶۴	۱۰۴	۱۵۱	۱۵۰
روش۲	۹۸	۱۲۷	۱۴۰	۱۰۳	۱۱۶	۱۰۵	۱۰۰	۹۵	۱۳۱	

آیا داده ها قویا تفاوت را در قدرت حافظه میمونهای تعلیم داده شده با دو روش نشان میدهد ؟

تطابق توزیع ها :

همانطور که در بخشهای پیش گفته شد یکی از اهداف بررسی یک جامعه این است که محقق بخواهد توزیع نمونه را با یک توزیع فرضی مانند توزیع نرمال بررسی کند. به عبارتی سئوال در مورد تطابق (Goodness-of-fit) به این گونه آزمونها در اصطلاح **آزمونهای نیکویی برازش** می گویند.

الف – داده های کمی (آزمون کلموگروف – اسمیرنف) :

زمانی که برای داده های کمی بخواهیم آزمون نیکویی برازش را بکار ببریم از آزمون کلموگروف – اسمیرنف استفاده می کنیم . به عبارتی می خواهیم فرضهای زیر را آزمون کنیم :

$$\begin{cases} H_0 : F(x) = F_0(x) \\ H_1 : F(x) \neq F_0(x) \end{cases}$$

www.GhadamYar.com

مثال : می خواهیم ببینیم که داده های زیر از توزیع نرمال پیروی می کنند یا خیر؟

	ran
1	3.50
2	5.33
3	3.87
4	8.19
5	8.72
6	7.05
7	6.37
8	8.76
9	2.81
10	-.46
11	5.70
12	9.25
13	5.11
14	5.14
15	10.38
16	1.86
17	7.17
18	3.69
19	10.69
20	10.44

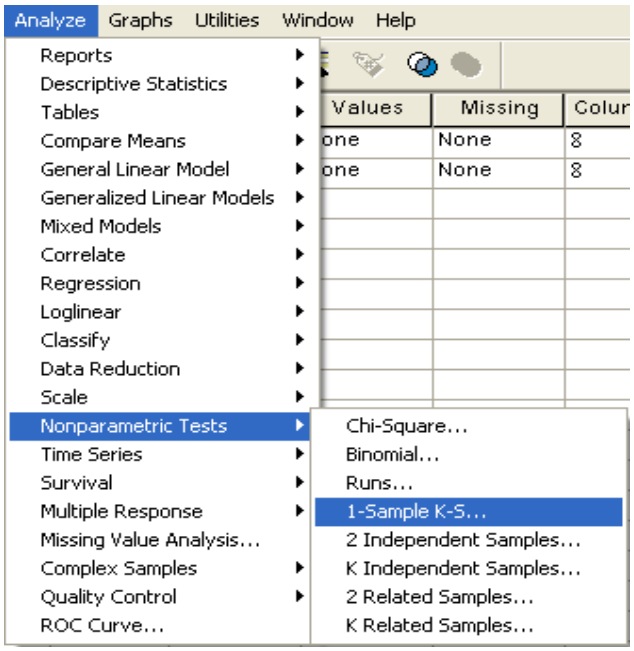

برای انجام این کار مسیر زیر را طی می کنیم :

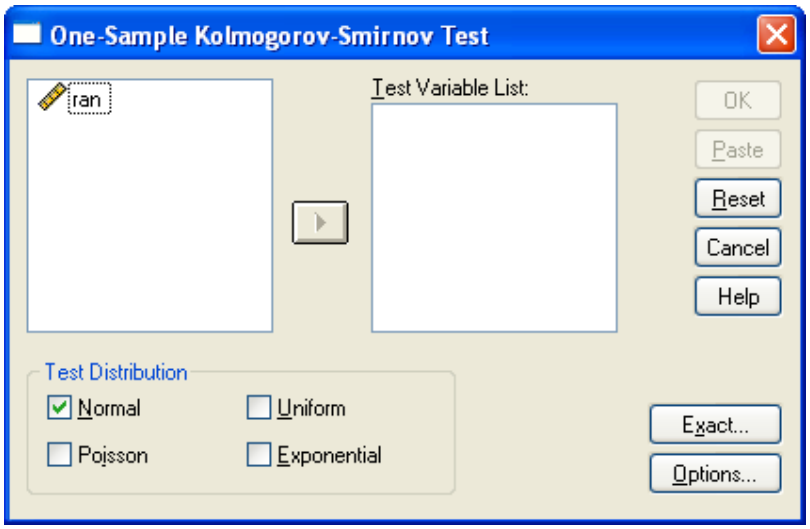

تا کادر محاوره ای زیر ایجاد شود :

www.GhadamYar.com

متغیر ran را به قسمت Test variable list وارد کنید . گزینه Normal را تیک بزنید و سپس دکمه Ok را کلیک کنید تا خروجی را به صورت زیر ببینید :

NPar Tests

One-Sample Kolmogorov-Smirnov Test

		RAN
N		20
Normal Parameters[a,b]	Mean	6.1788
	Std. Deviation	3.08160
Most Extreme Differences	Absolute	.095
	Positive	.073
	Negative	-.095
Kolmogorov-Smirnov Z		.424
Asymp. Sig. (2-tailed)		.994

a. Test distribution is Normal.

b. Calculated from data.

تذکر: آزمون کلموگروف – اسمیرنف از مقایسه تابع تجمعی احتمال مشاهدات و تابع احتمال توزیع مفروض, فرض پیروی مشاهدات از توزیع احتمالی خاص را پیروی می کند .

www.GhadamYar.com

ب – داده های دو حالتی اسمی :

فرض کنید سکه ای را ۳۰ مرتبه پرتاب کرده اید و نتایج به صورت زیر بدست آمده است (۱= شیر , ۰= خط) :

0,0,0,0,0,0,0,0,0,0,0,0,0,0,0,0,0,0,1,1,1,1,1,1,1,1,1,1,1,1

می خواهیم آزمون کنیم که آیا سکه سالم است یا خیر ؟ می خواهیم فرض های زیر را آزمون کنیم:

$$H_0 = p = 0.5$$
$$H_1 = p \neq 0.5$$

برای آزمون این فرض از آزمون دوجمله ای بهره می گیریم :

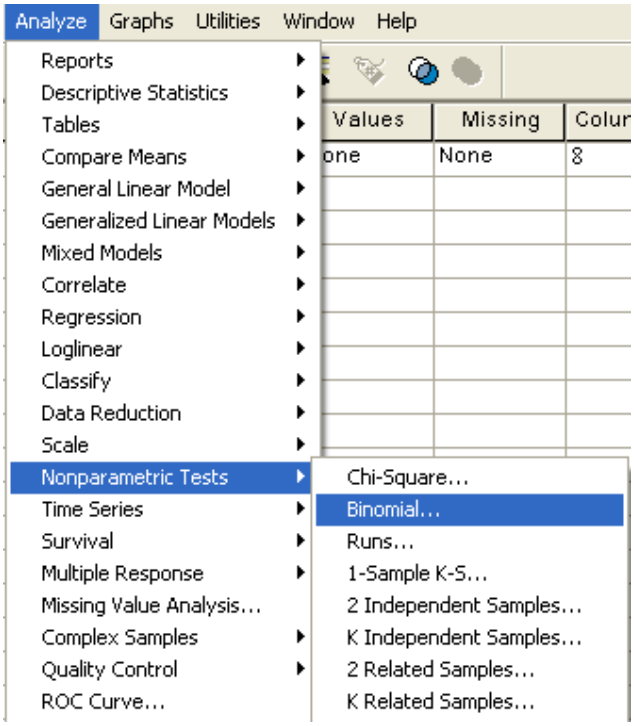

برای انجام این کار داده های بالا را به عنوان متغیر toss وارد کرده و مسیر زیر را طی کنید :

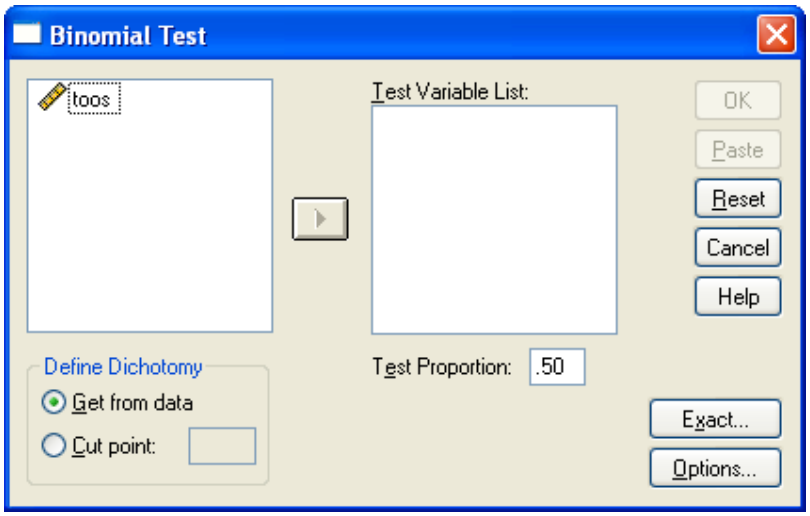

کادر مکالمه ای زیر را مشاهده می کنید :

www.GhadamYar.com

متغیر toss را به قسمت Test variable list وارد کرده و مقدار Test proportion را ۰/۵ وارد کنید و در قسمت Define Dichotomy گزینه اول را انتخاب کنید و سپس دکمه Ok را کلیک کنید تا خروجی زیر ظاهر شود :

NPar Tests

Binomial Test

		Category	N	Observed Prop.	Test Prop.	Asymp. Sig. (2-tailed)
TOOS	Group 1	1.00	18	.60	.50	.362[a]
	Group 2	.00	12	.40		
	Total		30	1.00		

a. Based on Z Approximation.

با توجه به این خروجی به سئوالی که در ابتدای بحث مطرح شد پاسخ دهید.

تمرین :

دو نوع اسباب بازی مکانیکی و غیر مکانیکی داریم.می خواهیم ببینیم که آیادرکودکان ۵ ساله تمایل به سمت هرکدام از این اسباب بازیها یکسان است؟ بدین منظور از ۲۰۰ کودک ۵ ساله خواسته ایم که به دلخواه یکی از این اسباب بازی ها را انتخاب کنند و نتایج به صورت زیر بدست آمده است:

www.GhadamYar.com

مکانیکی	۱۲۰
غیرمکانیکی	۸۰

از این داده ها چه استنباطی دارید ؟

تمرین :

وزن ۲۰ بازیکن فوتبال که به تصادف از تیمهای فوتبال یک شهر انتخاب شده اند به صورت زیر است:

۸۱	۷۱/۵	۷۵	۶۴
۸۳	۷۰	۶۹/۵	۶۷
۹۴	۵۸/۵	۹۵	۹۰
۹۷	۸۸	۶۲	۵۹
۸۰	۶۱/۵	۶۰	۵۹/۵

آیا میتوان گفت که :

الف –۶۰ درصد از بازیکنان فوتبال این شهر کمتر از $65kg$ وزن دارند؟

ب– ۴۰ درصد از بازیکنان فوتبال این شهر بیشتراز $60kg$ وزن دارند ؟

پ) آزمون تطابق توزیع با سه طبقه یا بیشتر (آزمون Chi – Square) :

فرض کنید می خواهیم آزمون کنیم که آیا نسبت با سوادی در گروه هایی با درآمدهای مختلف یکسان است یا خیر؟ یا توزیع نمرات دانشجویان یک درس در بازه های مختلف یکسان است یا خیر؟ و به طور کلی می خواهیم توزیع نسبت مقادیر یک متغیر در رده های مختلف را با توزیع از پیش تعیین شده ای مقایسه کنیم . برای این کار آزمون Chi – Square را به کار می بریم.

مثال : داده های صفحهٔ ۲۰ جزوه را در نظر بگیرید. می خواهیم آزمون کنیم که آیا اوزان کره ها در ۷ رده وزنی ساخته شده بطور یکسانی توزیع شده اند یا خیر ؟

www.GhadamYar.com

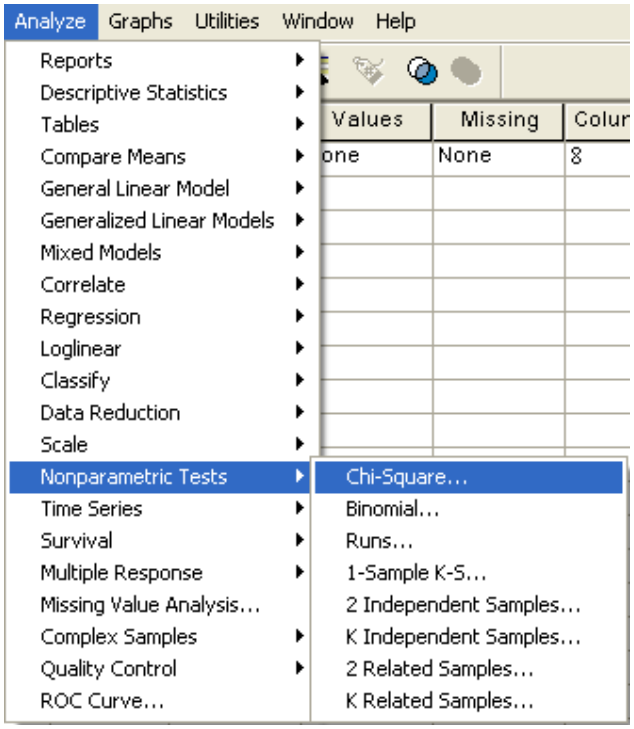

برای این کار مسیر زیر را طی کنید :

تا کادر مکالمه ای زیر باز شود :

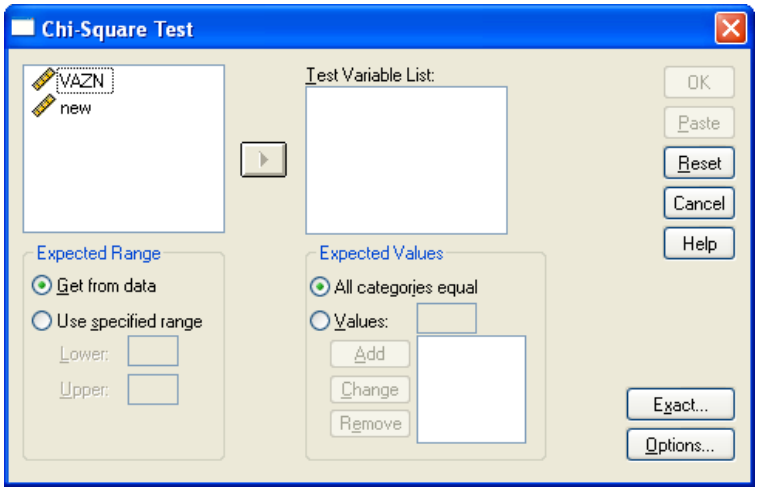

متغیر new را به قسمت Test variable list وارد کرده و Ok را کلیک کنید تا خروجی را به صورت زیر مشاهده کنید :

www.GhadamYar.com

Chi-Square Test

Test Statistics

	NEW
Chi-Square[a]	7.950
df	6
Asymp. Sig.	.242

a. 0 cells (.0%) have expected frequencies less than 5. The minimum expected cell frequency is 5.7.

در قسمت Expected Range می توانید برد داده ها, و در قسمت Expected Values نیز می توانید نسبت رده را خودتان تعیین کنید .

آزمون تصادفی بودن (گردش) :

در بسیاری از آنالیزهای آماری یکی از فرضهای اساسی "تصادفی بودن مشاهدات"است. برای مثال در بررسی مانده های یک مدل آماری , برقراری فرض تصادفی بودن (استقلال مشاهدات) حیاتی است.انحراف از فرض تصادفی بودن می تواند به دلیل وجود روندهای افزایشی یا کاهشی, رفتارهای دوره ای یا افزایش تغییرپذیری و برخی علل دیگر باشد.

مثال : فرض کنید نتایج ۲۰ بار پرتاب یک سکه بصورت زیر است (۱= شیر , ۰= خط) :

0,1,0,1,0,1,0,1,0,1,0,1,0,1,0,1,0,1,0,1

می خواهیم بدانیم که آیا این نتایج تصادفی است یا خیر ؟

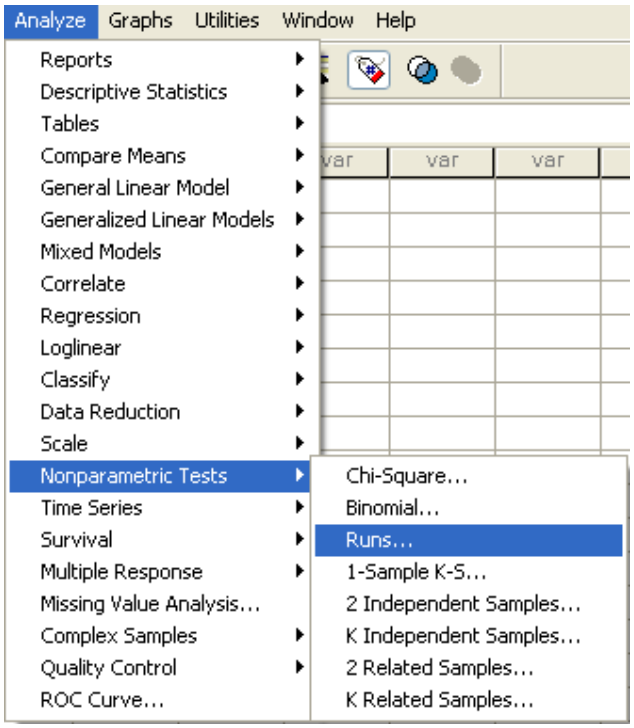

برای انجام این کار ابتدا داده ها را به عنوان متغیر Outcome وارد SPSS کنید و سپس مسیر زیر را طی کنید :

www.GhadamYar.com

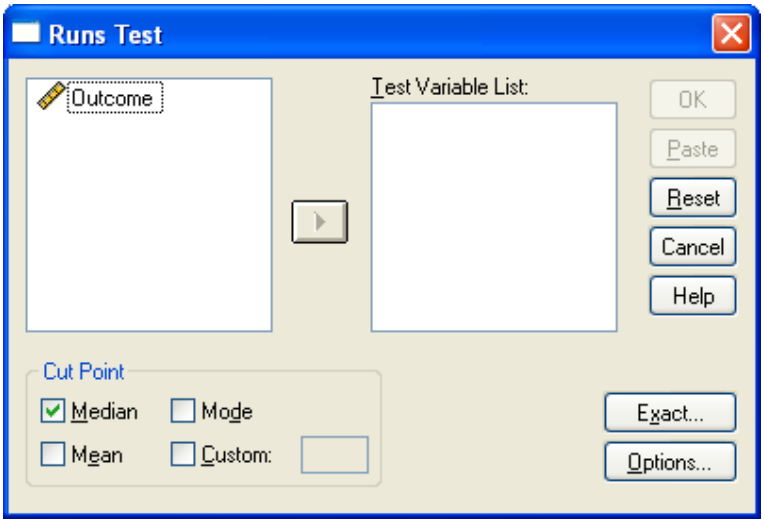

تا کادر محاوره ای زیر باز شود :

در کادر محاوره ای بالا متغیر Outcome را به قسمت Test variable list برده و در قسمت Cut point خط مبنای تشخیص نوسانات تصادفی را انتخاب کنید (برای مثال میانه را انتخاب کنید) و دکمه Ok را کلیک کنید و خروجی را به صورت زیر مشاهده کنید :

www.GhadamYar.com

NPar Tests

Runs Test

	OUTCOME
Test Value[a]	.50
Cases < Test Value	10
Cases >= Test Value	10
Total Cases	20
Number of Runs	20
Z	3.905
Asymp. Sig. (2-tailed)	.000

a. Median

با توجه به این خروجی به سئوالی که در ابتدای بحث مطرح شد پاسخ دهید .

با انتخاب هر خط مبنایی, کوچکتر از آن, کد **صفر** و به مقادیر بزرگتر یا مساوی با آن, کد **یک** خواهند داشت و با ساختن دنباله مشاهدات با مقادیر صفر و یک آزمون گردش اجرا می شود .

تمرین :

تعداد دانشجویانی را که ساعت ۸ صبحِ ۲۰ روز تحصیلی, یک اتوبوس از خوابگاه به دانشگاه می برد, اعداد زیر می باشد :

۲۸	۲۰	۱۷	۲۶	۲۸	۳۲	۱۵	۲۳	۲۴	۲۱
۱۸	۲۷	۲۹	۱۹	۲۱	۲۶	۳۵	۱۳	۲۴	۳۰

آیا این داده ها یک نمونه تصادفی اند؟

www.GhadamYar.com

ارتباط و رابطه بین متغیرها

در تجزیه و تحلیل آماری بجز اطلاعاتی که در مورد هر متغیر بدست می آوریم، علاقه‌مندیم تا نحوهٔ ارتباط متغیرها را شناسایی کنیم:

– آیا رابطه ای بین قد شخص با وزن او وجود دارد؟

– آیا معدل دانش آموزان رابطه ای با شغل والدین دارد؟

– آیا رنگ پوست یک مجرم تاثیری در رای دادگاه علیه وی دارد؟

–آیا بعد از یک عمل جراحی شدت ضربان قلب با مقدار داروی بیهوشی مصرف شده ارتباط دارد؟

–آیا مقدار محصول یک مزرعه با نوع کود مصرفی در آن ارتباط دارد؟

در حقیقت در اکثر بررسی های آماری با سئوالاتی ازاین دسته به وفور برخورد خواهیم کرد. ولی با تأملی در متغیرهای به کار رفته در هر مورد می بینیم که نمی توان تمامی سئوالات فوق را در یک دسته قرار داد. در واقع بسته به نوع متغیرهایی که مایل به کشف رابطه بین آنها هستیم، روش های آماری مختلفی را به کار خواهیم گرفت. برای شروع کار فرض می کنیم تنها با ۲ متغیر روبرو هستیم، بسته به نوع دو متغیر نحوه انجام آنالیزهای آماری را شرح می دهیم:

۱–ارتباط بین متغیرهای عددی:

نمودار پراکنش وسیله ی مناسبی برای کشف رابطه بین متغیرهای عددی است. قبل از بدست آوردن ضریب همبستگی پیرسون (برای دو متغیر عددی) بایستی که نمودار پراکنش داده ها را رسم کنیم.

مثال (*نمودار پراکنش (Scatter plot) و بررسی معنی داری رابطه*): جهت بررسی رابطهٔ بین ضریب هوشی فرد و نمره ریاضی از ۱۰ نفر، این صفات در جدول زیر ثبت شده است :

نمره ریاضی	۳۱	۲۵	۲۰	۲۴	۱۸	۲۸	۱۸	۲۰	۱۶	۲۷
ضریب هوشی	۱۲۰	۱۱۲	۱۱۰	۱۲۳	۱۰۵	۱۲۵	۱۱۴	۱۱۳	۱۰۶	۱۲۷

www.GhadamYar.com

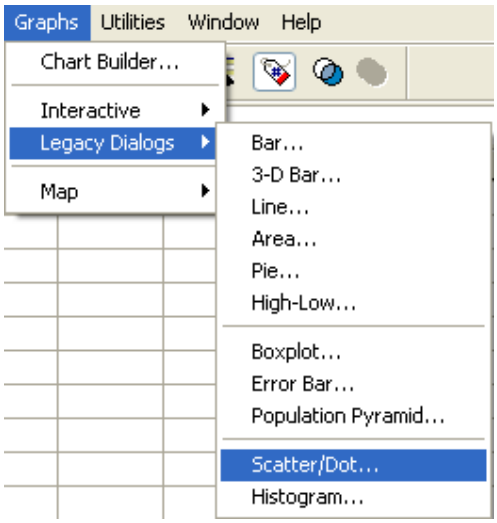

ابتدا داده ها را در دو ستون، در محیط SPSS وارد کنید.حال مسیر زیر را برای رسم نمودار پراکنش طی کنید تا کادر مربوطه باز شود. متغیر ها را به صورت زیر نامگذاری و وارد کنید :

در کادر زیرگزینه Simple Scatter را انتخاب کنید و دکمه Define را کلیک کنید:

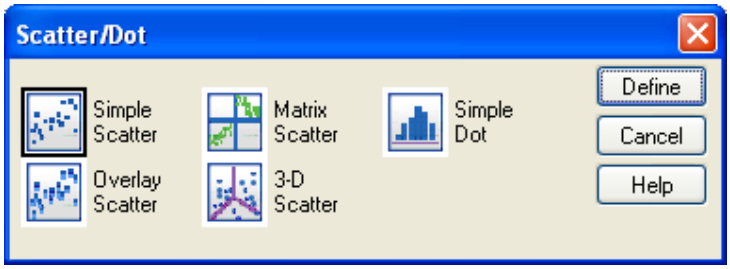

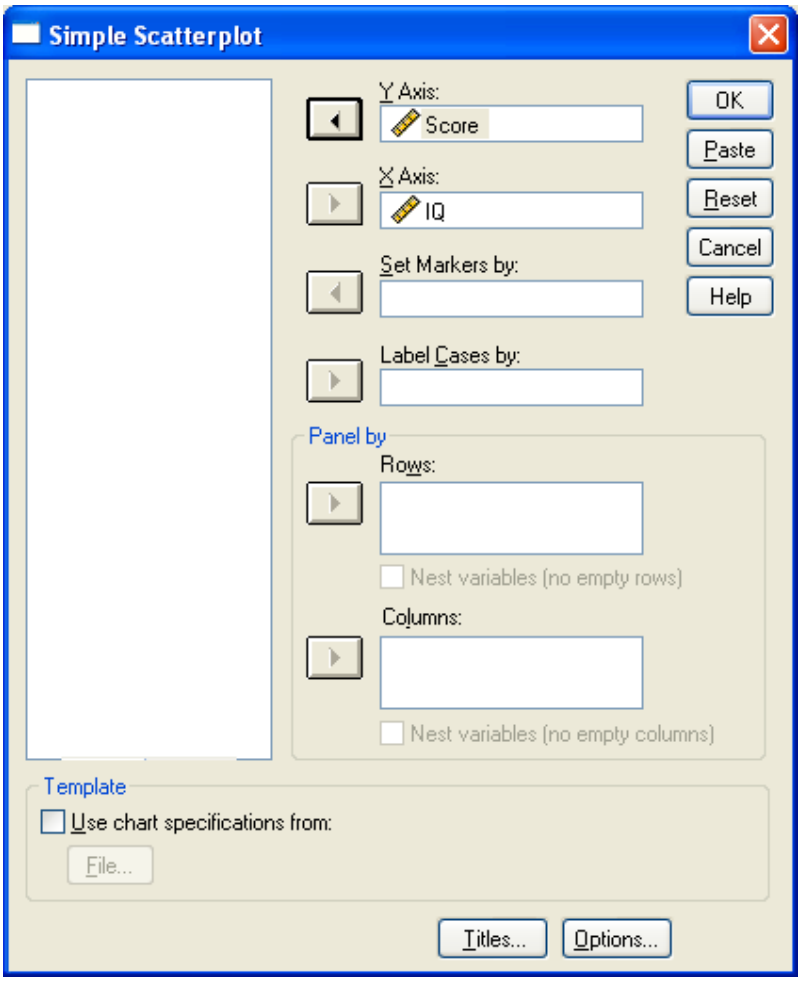

تا کادر مکالمه ای زیر باز شود:

www.GhadamYar.com

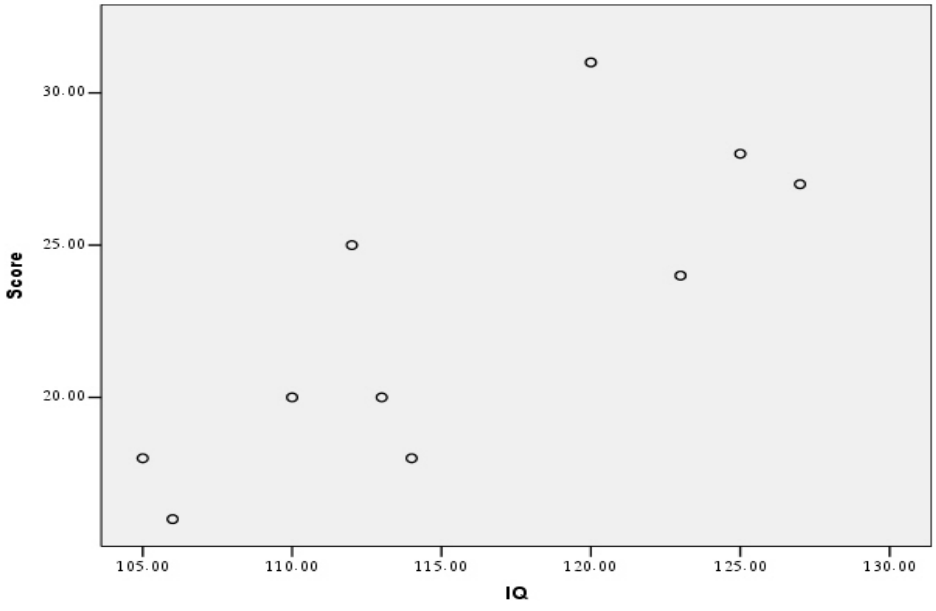

دکمه Ok را کلیک کنید. نمودار رسم شده به صورت زیر خواهد بود:

www.GhadamYar.com

ملاحظه می کنید که با افزایش مقادیر IQ، مقادیر متناظر Score هم افزایش می یابند و بـه نظـر می رسد مقادیر IQ وScore با هم رابطه دارند. با اینکه نمودار پراکنش وسیله خوبی برای بیـان رابطـه بین دو متغیر عددی است، ولی علاقه مندیم بوسیله یک شاخص آماری شدت این رابطه را بیان کنیم.

شاخص آماری که برای نشان دادن سطح ارتباط دو متغیر عددی به کار می رود ضریب همبستگی است که عددی است بین ۱- و ۱. هر چه ضریب همبستگی به صفر نزدیکتر باشد. نشان دهنده عدم وجود رابطه بین دو متغیر است ضریب همبستگی مثبت، رابطه هم جهت را نشان می‌دهد و ضریب همبستگی منفی، مبین رابطه عکس است. در SPSS از ۳ نوع ضریب همبستگی استفاده می شود:

۱) *ضریب همبستگی ساده (Pearson)* : در حالتی که هر دو متغیر دارای مقیاس فاصله ای باشند به کار می رود.

۲) *ضریب همبستگی Spearman* : به جای مقادیر متغیرها، ضریب همبستگی Spearman با رتبه های دو متغیر محاسبه می شود. ضریب همبستگی Spearman در مواردی که حداقل یکی از متغیرها ordinal باشد، به کار می رود.

۳) *ضریب همبستگی kendall's tau-b* : همانند ضریب همبستگی Spearman یک ضریب همبستگی ناپارامتری است و هنگامی که مقیاس حداقل یکی از متغیرها ordinal باشد به کار خواهد رفت.

برای داده های IQ و Score مثال قبل ضریب همبستگی ساده (Pearson) و Spearman را محاسبه کنید.

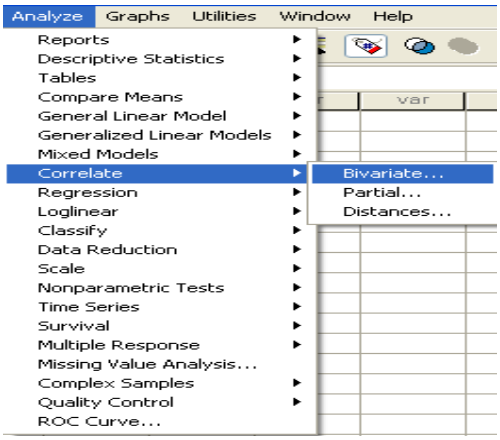

برای محاسبه ضریب همبستگی ساده مسیر زیر را طی کنید:

www.GhadamYar.com

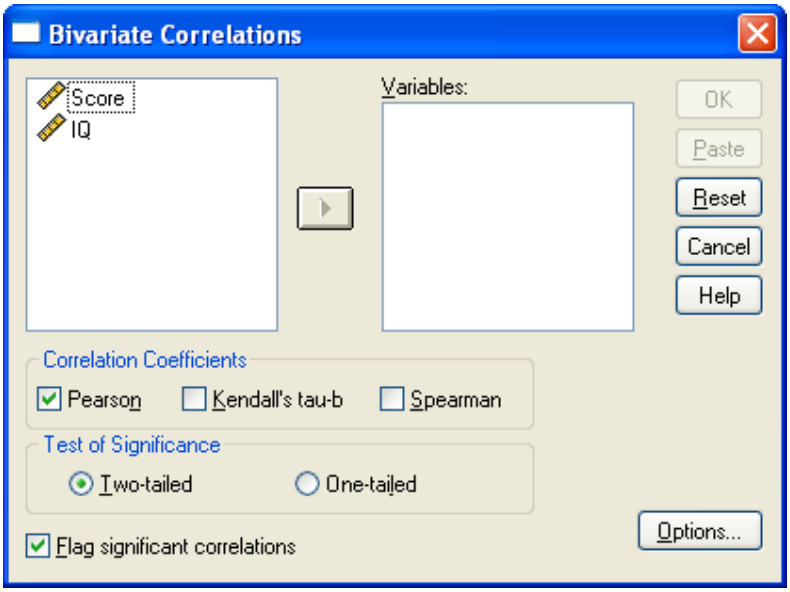

در کادر ظاهر شده، هر دو متغیر IQ وScore را انتخاب کنید (توجه کنید که در قسمت Correlation coefficient، ضریب همبستگی Pearson انتخاب شده باشد):

سپس دکمه ok را فشار دهید. خروجی به صورت زیر خواهد بود:

Correlations

Correlations

		IQ	Score
IQ	Pearson Correlation	1	.795**
	Sig. (2-tailed)		.006
	N	10	10
Score	Pearson Correlation	.795**	1
	Sig. (2-tailed)	.006	
	N	10	10

**. Correlation is significant at the 0.01 level

مشاهده می کنید که ضریب همبستگی IQ وIQ، همچنین Score و Score برابر یک است و ضریب همبستگی IQ و Score هم ۰.۷۹۵ است در ضمن آزمون معناداری ضریب همبستگی هم انجام شده است که صفر آزمون به صورت $H_0 : \rho = 0$ می باشد. اگر فرض H_0 رد می شود به این معنی است که ضریب همبستگی صفر نیست (اصطلاحاً معنادار است.)

www.GhadamYar.com

مثال: مصاحبه کننده ای که مسئول استخدام تعداد زیادی ماشین نویس است می خواهد قدرت رابطهٔ بین رتبه های داده شده بر مبنای یک مصاحبه و نمرات یک آزمون استعداد را تعیین کند. داده های ۶ متقاضی عبارتند از :

رتبهٔ مصاحبه	۵	۲	۳	۱	۶	۴
نمرهٔ استاندارد	۴۷	۳۲	۲۹	۲۸	۵۶	۳۸

ضریب همبستگی اسپیرمن و کندال-تاو را بدست می آوریم و معنی داری رابطهٔ را نیز بررسی میکنیم:

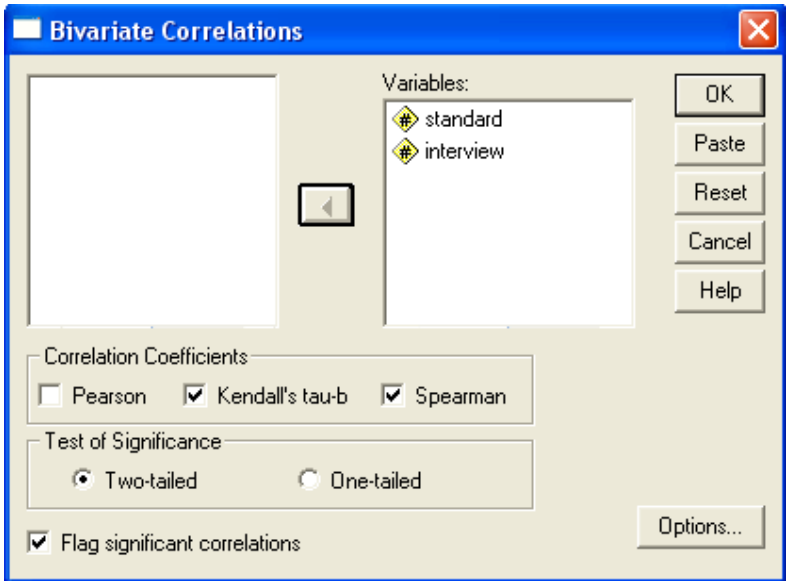

ابتدا متغیرها را با نام standard وinterview در SPSS وارد کنید. در کادر مکالمه ای قبل متغیرها را وارد کرده و گزینه های kendall's tua-b و spearman را تیک دار کنید.

حال گزینهٔ Ok را کلیک کنید تا خروجی به صورت زیر نمایش داده شود:

www.GhadamYar.com

Correlations

			standard	interview
Kendall's tau_b	standard	Correlation Coefficient	1.000	.867*
		Sig. (2-tailed)	.	.015
		N	6	6
	interview	Correlation Coefficient	.867*	1.000
		Sig. (2-tailed)	.015	.
		N	6	6
Spearman's rho	standard	Correlation Coefficient	1.000	.943**
		Sig. (2-tailed)	.	.005
		N	6	6
	interview	Correlation Coefficient	.943**	1.000
		Sig. (2-tailed)	.005	.
		N	6	6

*. Correlation is significant at the 0.05 level (2-tailed).

**. Correlation is significant at the 0.01 level (2-tailed).

خروجی را تفسیر کنید(؟)

تمرین: محققی مایل است بداند آیا بین سن افراد و قدرت بدنی افراد رابطه ای خطی وجود دارد یا نه؟ داده های جمع آوری شده توسط وی به صورت زیر است:

قدرت بدنی	سن
۱۲	۱۰
۴۵	۱۵
۷۵	۲۰
۷۰	۲۵
۶۳	۳۰
۶۰	۳۵
۵۵	۴۰
۵۰	۴۵
۴۰	۵۰
۳۰	۵۵
۲۸	۶۰
۲۵	۶۵
۲۰	۷۰
۱۵	۷۵
۵	۸۰

آیا بین سن افراد و قدرت بدنی افراد رابطه ای خطی وجود دارد؟

www.GhadamYar.com

۲-ارتباط بین متغیرهای رسته ای:

در این بخش با سوالاتی بدین صورت روبرو هستیم:

– آیا رابطه ای بین جنسیت و سیگاری بودن افراد وجود دارد؟ یعنی به عنوان مثال مردان بیش از زنان گرایش به سیگار داشته باشند؟

– آیا گرایش سیاسی یک شخص (دمکرات – جمهوری خواه) با گرایش مذهبی او (مسیحی – یهودی – مسلمان – غیره)رابطه ای دارد؟

– جداول توافقی:

اولین قدم در آنالیز مسائلی به این صورت، رسم جدول توافقی است. جدول توافقی دو متغیر رسته ای، به تعداد رسته های متغیر اول سطر و به تعداد رسته های متغیر دوم، ستون دارد و در هر خانه این جدول تعداد فراوانیهای مربوط به آن حالت قرار می گیرد (به جای فراوانی، ممکن است درصد فراوانی نوشته شود)

داده های زیر نتایج یک بررسی بر روی ۳۰ نفر است که جنسیت و سیگاری بودن (یا نبودن) پرسیده شده است:

	sex	Smoking
1	Female	No
2	Female	No
3	Female	No
4	Female	Yes
5	Female	No
6	Female	Yes
7	Female	No
8	Female	No
9	Female	No
10	Female	No
11	Female	No
12	Female	Yes
13	Female	No
14	Female	No
15	Male	Yes

	sex	Smoking
16	Male	No
17	Male	No
18	Male	Yes
19	Male	Yes
20	Male	Yes
21	Male	No
22	Male	No
23	Male	Yes
24	Male	Yes
25	Male	No
26	Male	Yes
27	Male	Yes
28	Male	No
29	Male	Yes
30	Male	Yes

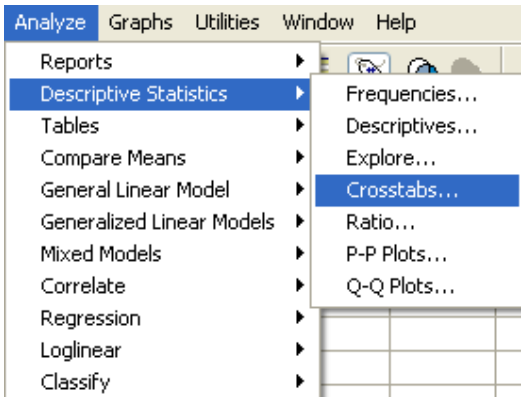

برای رسم جدول توافقی داده های فوق مسیر زیر را طی کنید:

www.GhadamYar.com

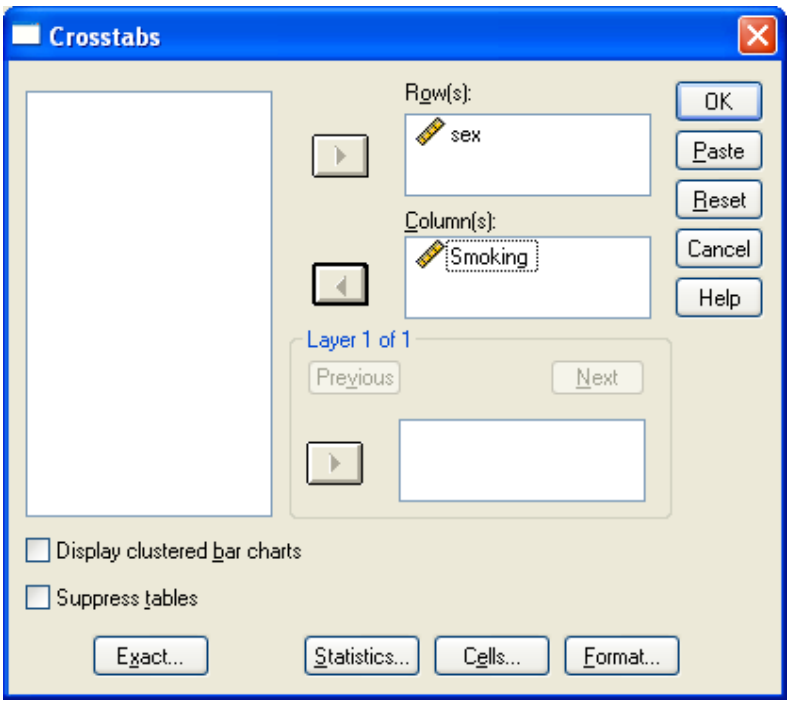

تا کادر زیر باز شود :

مطابق تصویر، متغیر sex را به قسمت Row و متغیر Sigari را به قسمت Column(s) ببرید و دکمه Ok را کلیک کنید. خروجی به صورت زیر خواهد بود:

www.GhadamYar.com

Crosstabs

Case Processing Summary

	Cases					
	Valid		Missing		Total	
	N	Percent	N	Percent	N	Percent
SEX * SIGARI	30	100.0%	0	.0%	30	100.0%

SEX * SIGARI Crosstabulation

Count

		SIGARI		Total
		بلي	خير	
SEX	زن	3	11	14
	مرد	10	6	16
Total		13	17	30

جدول اول تعداد داده های موجود، گمشده و کل داده ها را نشان می دهد و جدول دوم، جدول توافقی دو متغیر فوق است که تعداد مردان سیگاری، زنان سیگاری، مردان غیرسیگاری و زنان غیرسـیگاری را نشان می دهد.

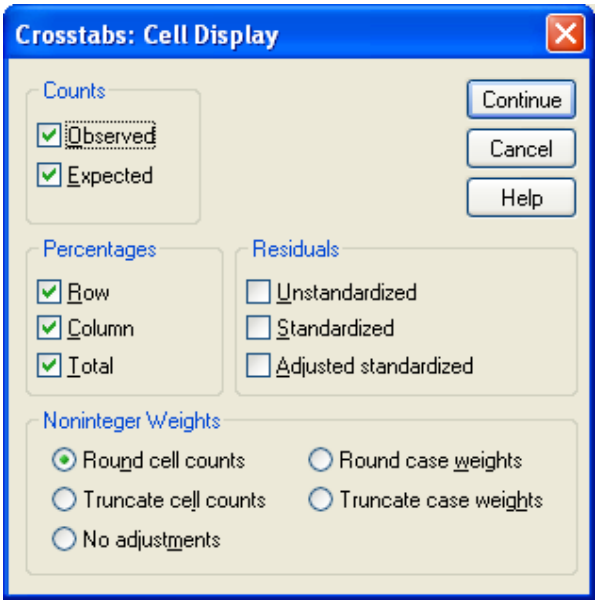

برای مشاهده درصدها و مقادیر موردانتظار در کادر اصلی Crosstabs روی دکمه Cells... کلیک کنید تا کادر زیر باز شود:

مطابق تصویر بالا، مقادیر موردانتظار، درصدهای سطری، ستونی و کل را انتخاب کنید.

Continue و سپس Ok را کلیک کنید.

جدول توافقی حاصل به صورت زیر است:

www.GhadamYar.com

sex * Smoking Crosstabulation

			Smoking		Total
			Yes	No	
sex	Female	Count	3	11	14
		Expected Count	6.1	7.9	14.0
		% within sex	21.4%	78.6%	100.0%
		% within Smoking	23.1%	64.7%	46.7%
		% of Total	10.0%	36.7%	46.7%
	Male	Count	10	6	16
		Expected Count	6.9	9.1	16.0
		% within sex	62.5%	37.5%	100.0%
		% within Smoking	76.9%	35.3%	53.3%
		% of Total	33.3%	20.0%	53.3%
Total		Count	13	17	30
		Expected Count	13.0	17.0	30.0
		% within sex	43.3%	56.7%	100.0%
		% within Smoking	100.0%	100.0%	100.0%
		% of Total	43.3%	56.7%	100.0%

رسم جدول توافقی بدون داشتن داده های خام:

فرض کنید در مثال بالا به جای اطلاعات هر ۳۰ نفر تنها تعداد مردان سیگاری، زنان سیگاری، مردان غیر سیگاری و زنان غیر سیگاری را داشته باشیم. داده ها را به ترتیب زیر در SPSS وارد می کنیم:

sex	smoking	frequency
Male	Yes	10.00
Male	No	6.00
Female	Yes	3.00
Female	No	11.00

سپس به داده ها بر حسب متغیر freq وزن می دهیم و مراحل رسم جدول توافقی را طی می کنیم .

آزمون استقلال متغیرها:

پس از تحلیل توصیفی داده ها و خلاصه کردن در قالب جدول توافقی، علاقه مندیم بدانیم آیا بین متغیرها رابطه ای وجود دارد یا نه؟ دو متغیر در صورتی که مستقل باشند، هیچ رابطه ای با هم ندارند. مثلاً اگر دو متغیر مثال قبلی مستقل باشند. سیگاری بودن شخص رابطه ای با جنسیت او ندارد یا به عبارتی جنسیت تاثیری در گرایش مردم به سیگار ندارد. ولی در صورتیکه دو متغیر مستقل نباشند، با هم رابطه دارند. برای آزمون استقلال دو متغیر از *آزمون خی دو* استفاده خواهیم کرد.

www.GhadamYar.com

منتها استفاده از آزمون خی دو شرایطی دارد مه داده ها بایستی انرا دارا باشند. این شرایط را باید در جدول توافقی داده عها جستجو کرد. با توجه به جدول توافقی حاصل، آیا می توانیم از آزمون خی دو استفاده کنیم؟؟؟ . . .

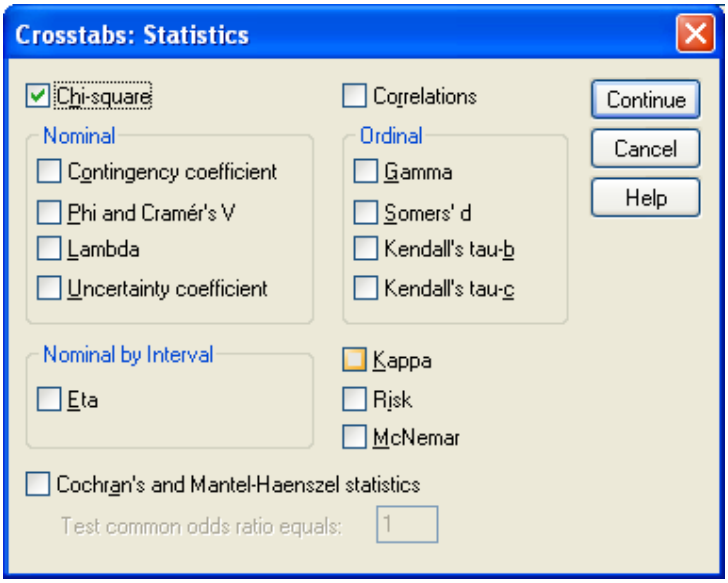

برای انجام آزمون خی دو در کادر Crosstabs روی دکمه ...Statistics کلیک کنید مطابق شکل گزینه chi-square را انتخاب کنید Continue و سپس ok را کلیک کنید:

نتیجه آزمون استقلال برای داده های مثال قبل به صورت زیر خواهد بود:

Chi-Square Tests

	Value	df	Asymp. Sig. (2-sided)	Exact Sig. (2-sided)	Exact Sig. (1-sided)
Pearson Chi-Square	5.129[b]	1	.024		
Continuity Correction[a]	3.593	1	.058		
Likelihood Ratio	5.336	1	.021		
Fisher's Exact Test				.033	.028
Linear-by-Linear Association	4.958	1	.026		
N of Valid Cases	30				

a. Computed only for a 2x2 table

b. 0 cells (.0%) have expected count less than 5. The minimum expected count is 6.07.

نتایج آزمون خی دو پیرسون در سطر اول آمده است. فرض صفر در این آزمون استقلال متغیرهاست و در صورتیکه فرض صفر رد شود، نشان دهنده وجود رابطه بین دو متغیر خواهد بود.

تمرین ۱ :

www.GhadamYar.com

محققی مایل است بداند آیا بین جنسیت افراد و چپ دست بودن-راست دست بودن افراد رابطه ای وجود دارد یا نه؟ بدین منظور داده های زیر را جمع آوری کرده است:

	دختر	پسر
چپ دست	۲	۱۰
راست دست	۱۱	۱

به نظر شما این رابطه معنی دار است یا خیر؟

تمرین ۲ :

میخواهیم بدانیم آیا رابطهٔ بین گروه خونی افراد و فشار خون آنها رابطه ای وجود دارد یا نه؟ بدین منظور داده های زیر را جمع آوری کرده ایم:

	A	B	O	AB
+	۲۵	۱۲	۱۷	۸
−	۸	۱۷	۱۲	۲۵

به نظر شما این رابطه معنی دار است یا خیر؟

۳- مقایسه چند جمعیت (آنالیز واریانس)

با کاربرد آزمون t برای مقایسه میانگین دوجامعه آشنا شدیم، آنالیز واریانس به ما کمک می کند تا میانگین های چند جامعه را با هم مقایسه کنیم. متغیری که قرار است میانگین آن در چند زیر جامعه مقایسه شود متغیر وابسته و متغیر یا متغیرهایی که باعث تقسیم جامعه به چند زیر جامعه می شوند، متغیر(های) مستقل نامیده می شوند. متغیر مستقل معمولاً از نوع اسمی است. جواب سئوالات زیر با آنالیز واریانس داده می شود:

- آیا درآمد نهایی فیلم های امسال به نوع فیلم بستگی دارد یا نه؟
- آیا شغل والدین در معدل دانش آموزان یک مدرسه تاثیر دارد یا نه؟
- آیا چهار روش مختلف آموزش ریاضی در دانش آموزان چهار کلاس یک مدرسه، تاثیر یکسانی دارد یا خیر؟

www.GhadamYar.com

در سئوالات فوق می بینید که متغیرهای مستقل باعث تقسیم جامعه به چند زیر گروه یا زیر جامعه می شوند و هدف آزمون این مساله است که آیا میانگین متغیر وابسته در زیر گروهها یکسان است یا خیر. به عبارتی فرض صفر در آنالیز واریانس، یکسان بودن میانگین تمام زیر گروههاست.

در آنالیز واریانس فرض بر این است که داده ها از توزیع نرمال آمده اند و واریانس داده ها در زیر گروهها یکسان است. در واقع درستی فرض های فوق، برای معنا دار بودن آنالیز واریانس لازم است. لذا همواره قبل از انجام آنالیز واریانس فرض های فوق را آزمون خواهیم کرد مخصوصاً فرض تساوی واریانس ها.

اگر شکی در نرمال بودن داده ها داشته باشیم یا تعداد داده ها کم باشد می توان به جای آنالیز واریانس از معادل ناپارامتری آن استفاده کرد.

مثال: داده های زیر مقدار نیکوتین ۲۰ سیگار است که به طور تصادفی از میان ۳ نوع سیگار مختلف انتخاب شده اند، آیا هر سه نوع سیگار، مقدار نیکوتین یکسان دارند؟

	nikotin	sigar
1	74.0	1
2	73.5	1
3	74.5	1
4	74.0	1
5	73.5	1
6	74.0	1
7	64.5	2
8	65.0	2
9	64.0	2
10	65.0	2
11	64.5	2
12	64.5	2
13	64.0	2
14	65.0	2
15	65.5	3
16	65.0	3
17	64.5	3
18	66.0	3
19	64.5	3
20	65.5	3

✓ **به نحوه وارد کردن داده ها توجه کنید.**

در این مسأله مقدار نیکوتین (Nikotin) متغیر وابسته و نوع سیگار (cigar) متغیر مستقل است.

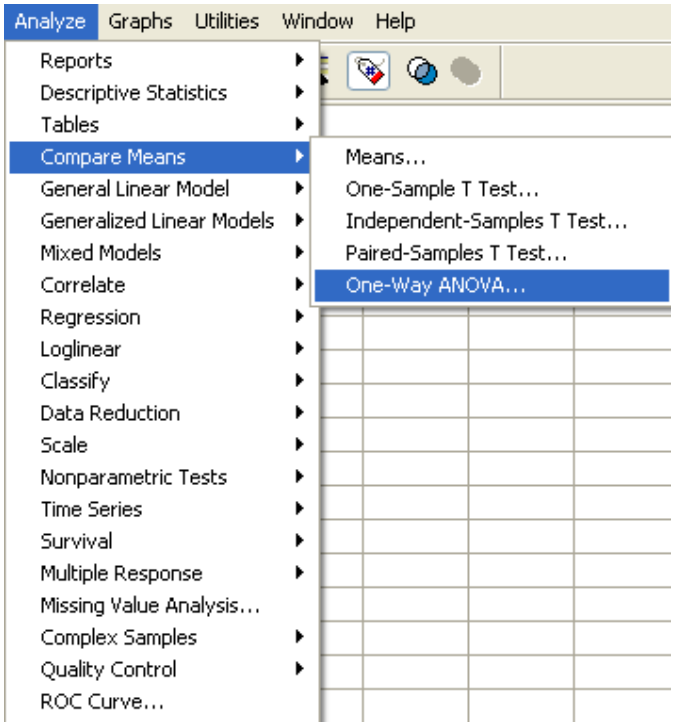

برای انجام آنالیز واریانس مسیر زیر را طی کنید:

www.GhadamYar.com

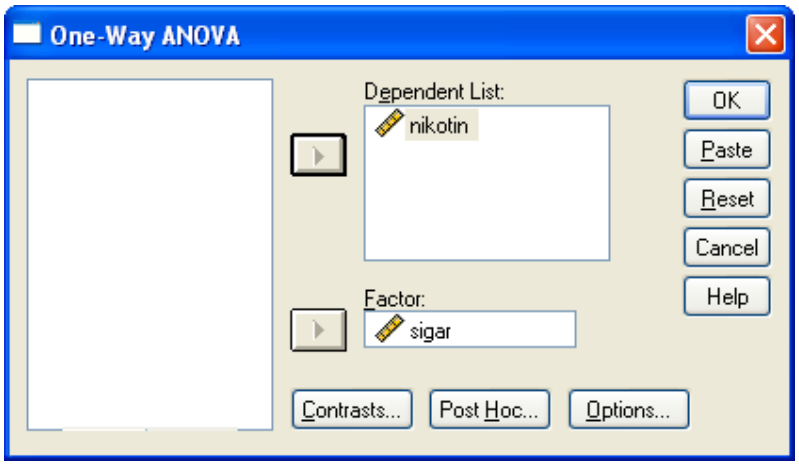

تا کادر زیر باز شود:

متغیرها را مطابق شکل در قسمتهای مربوطه وارد کنید. سپس روی دکمه ...Options کلیک کنید تـا کادر زیر باز شود:

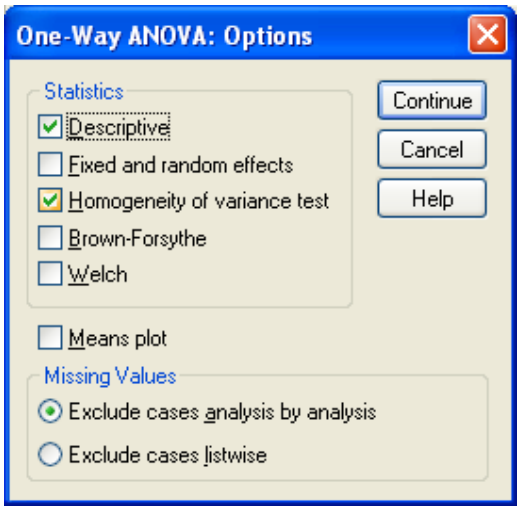

گزینه های Homogeneity of variance test و Descriptive را انتخاب کنید سپس دکمه Continue و سپس OK را کلیک کنید. خروجی به صورت زیر خواهد بود:

Descriptives

NIKOTIN

	N	Mean	Std. Deviation	Std. Error	95% Confidence Interval for Mean		Minimum	Maximum
					Lower Bound	Upper Bound		
1	6	73.917	.3764	.1537	73.522	74.312	73.5	74.5
2	8	64.563	.4173	.1475	64.214	64.911	64.0	65.0
3	6	65.167	.6055	.2472	64.531	65.802	64.5	66.0
Total	20	67.550	4.3070	.9631	65.534	69.566	64.0	74.5

Test of Homogeneity of Variances

NIKOTIN

Levene Statistic	df1	df2	Sig.
1.506	2	17	.250

ANOVA

NIKOTIN

	Sum of Squares	df	Mean Square	F	Sig.
Between Groups	348.690	2	174.345	788.174	.000
Within Groups	3.760	17	.221		
Total	352.450	19			

در کادر Descriptive آماره های توصیفی برای زیر گروهها به صورت جداگانه محاسبه شده است.

www.GhadamYar.com

- در کادر دوم آزمون تساوی واریانس زیر گروهها انجام شده است که همگنی واریانسها را نشان می دهد.
- نتیجه نهایی آنالیز واریانس در کادر ANOVA آمده است. با توجه به سطح معناداری آزمون چه نتیجه ای می گیریم؟

نتیجه آنالیز واریانس مشخص می کند که آیا میانگین زیر گروهها یکسان است یا خیر؟ اگر نتیجه آنالیز واریانس متفاوت بودن میانگین ها را نتیجه دهد، علاقه مندیم بدانیم این تفاوت کلی ناشی از کدام تفاوتهای جزئی است. به عبارتی دیگر کدام تفاوت های دوگانه باعث ایجاد تفاوت کلی شده است. به عنوان مثال در مساله بالا نتیجه آنالیز واریانس تفاوت در میانگین نیکوتین ۳ نوع سیگار مورد آزمایش را نشان می‌دهد، حال علاقه مندیم با تحلیل بیشتر داده ها، بدانیم این تفاوت کلی از کجا نشأت گرفته است، لذا میانگین ها را دو بدو مقایسه می‌کنیم.

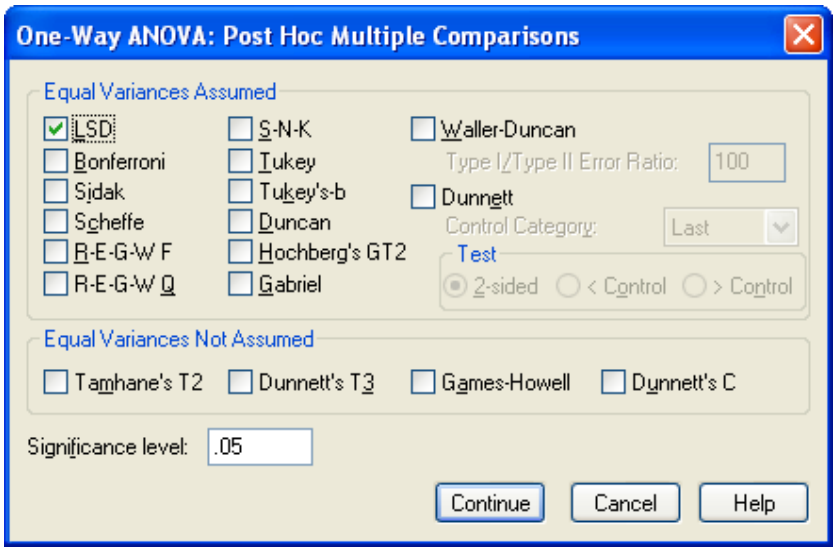

در کادر آنالیز واریانس روی دکمه Post Hoc کلیک کنید تا کادر زیر باز شود:

گزینه LSD را انتخاب کنید Continue و سپس Ok را کلیک کنید.

ملاحظه می کنید در خروجی جدولی به صورت زیر اضافه شده است:

www.GhadamYar.com

Post Hoc Tests

Multiple Comparisons

Dependent Variable: NIKOTIN
LSD

(I) SIGAR	(J) SIGAR	Mean Difference (I-J)	Std. Error	Sig.	95% Confidence Interval	
					Lower Bound	Upper Bound
1	2	9.354*	.2540	.000	8.818	9.890
	3	8.750*	.2715	.000	8.177	9.323
2	1	-9.354*	.2540	.000	-9.890	-8.818
	3	-.604*	.2540	.029	-1.140	-.068
3	1	-8.750*	.2715	.000	-9.323	-8.177
	2	.604*	.2540	.029	.068	1.140

*. The mean difference is significant at the .05 level.

در این جدول آزمون تساوی میانگین زیر گروهها دوبه دو انجام شده است.

آنالیز واریانس دوطرفه :

در SPSS برای طرح های پیچیده تر از آنالیز واریانس یک طرفه از یک روند آماری به نام مدل عمومی خطی(GLM) استفاده می کنیم.

در این بخش به آنالیز واریانس دو طرفه (یک نوع مدل خطی) می پردازیم :

فرض کنید بجای بررسی تاثیر یک فاکتور بر متغیر پاسخ بخواهیم اثر دو فاکتور را بر متغیر پاسخ بررسی کنیم, در این صورت با یک طرح دو عاملی روبرو خواهیم بود .

مثال :

می خواهیم بدانیم که آیا روش درمان یک بیماری خاص و نوع داروی مصرفی جهت درمان آن بیماری در طول مدت درمان آن بیماری تاثیری دارد یا خیر؟ برای ارزیابی این فرضیه ۶۰نفر از افراد مبتلا به این بیماری خاص را مورد آزمایش قرار داده ایم. داده ها به صورت زیرند :

ابتدا باید داده هارا در SPSS وارد کنیم. به نحوه داده وارد کردن توجه کنید.(با نامهای method ،type و length و سپس مسیر زیر را طی کنید ،تا کادر مکالمه ای مربوط به آن باز شود و متغیرها را به صورت نشان داده شده وارد کنید:

www.GhadamYar.com

		نوع دارو			
		۱	۲	۳	۴
روش درمان	۱	۶	۷	۸	۸
		۵	۸	۷	۹
		۴	۲	۱۰	۱۰
		۷	۳	۵	۱
		۲	۵	۶	۶
	۲	۳	۴	۲	۳
		۲	۶	۵	۴
		۱	۵	۶	۵
		۴	۳	۳	۷
		۵	۲	۴	۱
	۳	۴	۶	۵	۸
		۵	۸	۹	۶
		۲	۵	۲	۳
		۷	۴	۳	۹
		۱	۹	۱	۱

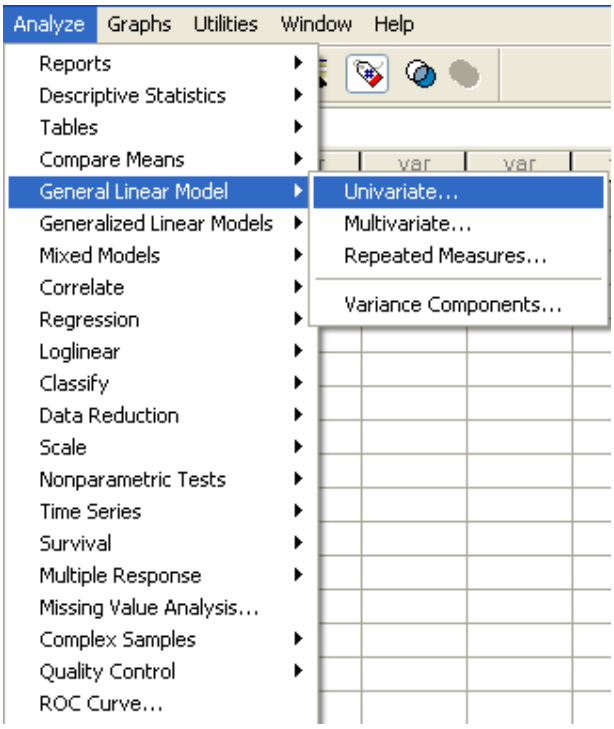

www.GhadamYar.com

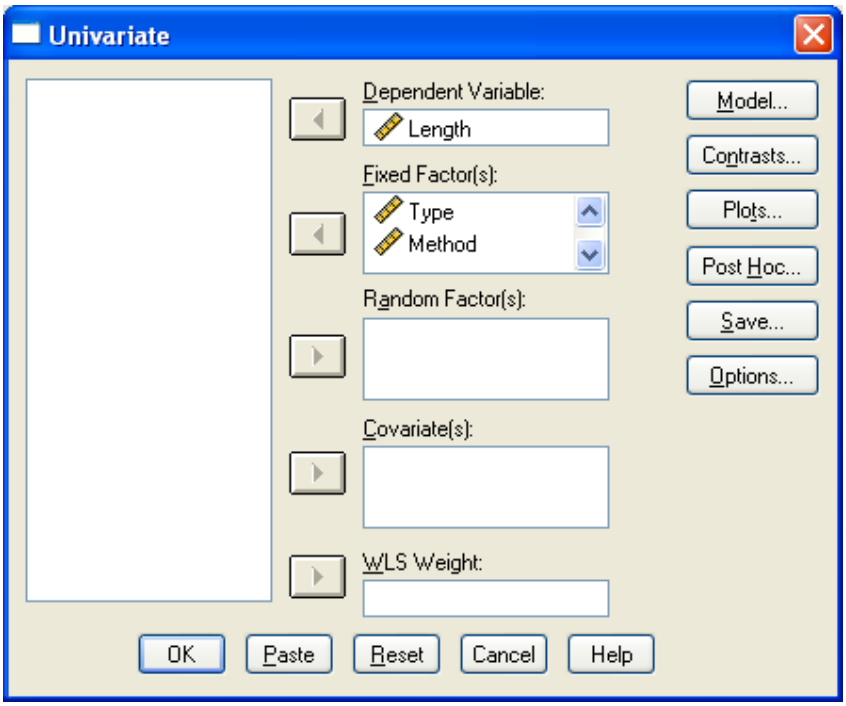

توجه داشته باشید که هر دو فاکتور method و type تثبیت شده اند . اگر چنانچه هر کـدام از آنها تصادفی بودند آنگاه آن را به قسمت Random Factor(s) وارد می کردیم.

پس از زدن کلید Ok خروجی را به صورت زیر مشاهده می کنید :

www.GhadamYar.com

Between-Subjects Factors

		N
Method	1.00	20
	2.00	20
	3.00	20
Type	1.00	15
	2.00	15
	3.00	15
	4.00	15

Tests of Between-Subjects Effects

Dependent Variable: lenght

Source	Type III Sum of Squares	df	Mean Square	F	Sig.
Corrected Model	97.333[a]	11	8.848	1.508	.160
Intercept	1421.067	1	1421.067	242.227	.000
Method	48.433	2	24.217	4.128	.022
Type	20.933	3	6.978	1.189	.324
Method * Type	27.967	6	4.661	.795	.579
Error	281.600	48	5.867		
Total	1800.000	60			
Corrected Total	378.933	59			

a. R Squared = .257 (Adjusted R Squared = .087)

آیا هیچ نشانی از اینکه یکی از این عوامل در طول مدت درمان موثر باشند وجود دارد؟

آیا دو عامل اثر متقابل دارند؟

تمرین ۱)

مهندسین برق برای اندازه گیری روشنایی لامپ تصـویر تلویزیـون, جریـان لازم بـرای بدسـت آوردن سطح روشنایی مشخص را ملاک قرار میدهند. فرض کنید میخوا هیم اثر نوع شیشـه ونـوع فسـفر, در روشنایی لامپ تصویر را بررسی کنیم. در این مسئله متغیر پاسخ, مقدار جریـان لازم اسـت. داده هـای بدست آمده بصورت زیراست :

www.GhadamYar.com

		نوع فسفر		
		۱	۲	۳
نوع شیشه	۱	۲۸۰ ۲۹۰ ۲۸۵	۳۰۰ ۳۱۰ ۲۹۵	۲۹۰ ۲۸۵ ۲۹۰
	۲	۲۳۰ ۲۳۵ ۲۴۰	۲۶۰ ۲۴۰ ۲۳۵	۲۲۰ ۲۲۵ ۲۳۰

آیا هیچ نشانی از اینکه یکی از این عوامل در روشنایی موثر باشد, وجود دارد؟
آیا دو عامل اثر متقابل دارند؟

تمرین ۲)

از چهار شیمیدان خواسته شده است که درصد الکل متیلیک یک ترکیب خاص شیمیایی را تعیین کنند. هر یک از این شیمیدانها سه اندازه گیری انجام داده و نتایج زیر را گزارش کرده اند :

		درصد الکل متیلیک		
شیمیدان	۱	۸۴/۹۹	۸۴/۰۴	۸۴/۳۸
	۲	۸۵/۱۵	۸۵/۱۳	۸۴/۸۸
	۳	۸۴/۷۲	۸۴/۴۸	۸۵/۱۶
	۴	۸۴/۲۰	۸۴/۱۰	۸۴/۵۵

آیا گزارش شیمیدانها تفاوت معنی دار دارد؟ (در سطح $\alpha = 0.05$ آزمون را انجام دهید.)

تمرین ۳)

می خواهیم بدانیم که آیا روش درمان یک بیماری خاص در طول مدت درمان آن بیماری تـاثیری دارد یا خیر؟ برای ارزیابی این فرضیه ۲۵ نفر از افراد مبتلا به بیماری خاص به ۴ گروه تقسیم و هر کـدام از گروها با یک روش مورد درمان قرار گرفتند . داده های حاصل به صورت زیرند:

www.GhadamYar.com

	روشهای درمان			
	۱	۲	۳	۴
طول مدت درمان	۸	۷	۹	۵
	۷	۵	۷	۷
	۶	۸	۵	۸
	۸	۴	۸	۷
	۷	۵	۸	۵
	۹	۶	۷	۸
				۷

آیا داده ها دلیلی بر تفاوت طول مدت درمان در روشهای درمان متفاوت است یا خیر؟

تمرین ۴)

آزمایشی برای تعیین اثر دمای کوره یا اثرهای موقعیت کوره بر چگالی یک آنودکربنی اجرا شده است .داده ها را در زیر نشان داه شده است.

		دما		
		۸۰۰	۸۲۵	۸۵۰
موقعیت	۱	۵۷۰ ۵۶۵ ۵۸۳	۱۰۶۳ ۱۰۸۰ ۱۰۴۳	۵۶۵ ۵۱۰ ۵۹۰
	۲	۵۲۸ ۵۴۷ ۵۲۱	۹۸۸ ۱۰۲۶ ۱۰۰۴	۵۲۶ ۵۳۸ ۵۳۲

داده ها را تحلیل کنید ؟

www.GhadamYar.com

رگرسیون:

در بحث ضریب همبستگی چگونگی بررسی رابطه میان متغیرهای عددی و محاسبه ضریب همبستگی را بیان کردیم. ولی اغلب در مسائلی که با متغیرهای عددی روبرو هستیم، علاقه مندیم علاوه بر بررسی ساده رابطه دو متغیر مقادیر یک متغیر (متغیر وابسته) را به صورت تابعی از یک یا چند متغیر مستقل دیگر بنویسیم. روشهای تحلیل رگرسیون به ما کمک می کنند تا چگونگی این رابطه را تعیین کنیم.

-رگرسیون خطی ساده:

در ساده ترین حالت فرض می کنیم متغیر وابسته تنها با یک متغیر مستقل در ارتباط باشد و رابطه این دو به صورت زیر باشد:

$$y = \alpha + \beta x + \varepsilon$$

یعنی y ها به صورت خطی وابسته به مقادیر x اند. اگر صحت چنین رابطه ای تأیید شود، توانسته ایم داده ها را به صورت بسیار خوبی خلاصه کنیم. علاوه بر این برای مقادیر مختلف x می توانیم برآوردی از مقادیر y مورد انتظار ارائه دهیم.

داده های زیر مخارج تبلیغات فروش هفتگی ۱۲ فروشگاه مختلف در یک شهر است.

مخارج تبلیغ	۴۰	۲۰	۲۵	۲۰	۳۰	۵۰	۴۰	۲۰	۵۰	۴۰	۲۵	۵۰
فروش	۳۸۵	۴۰۰	۳۹۵	۳۶۵	۴۷۵	۴۴۰	۴۹۰	۴۲۰	۵۶۰	۵۲۵	۴۸۰	۵۱۰

رابطه خط رگرسیونی بین دو متغیر را در صورت وجود بیابید. (رابطه خطی)

نخست داده ها را در دو ستون در محیط SPSS وارد می کنیم:

www.GhadamYar.com

Advertisement	increment
40	385
20	400
25	395
20	365
30	475
50	440
40	490
20	420
50	560
40	525
25	480
50	510

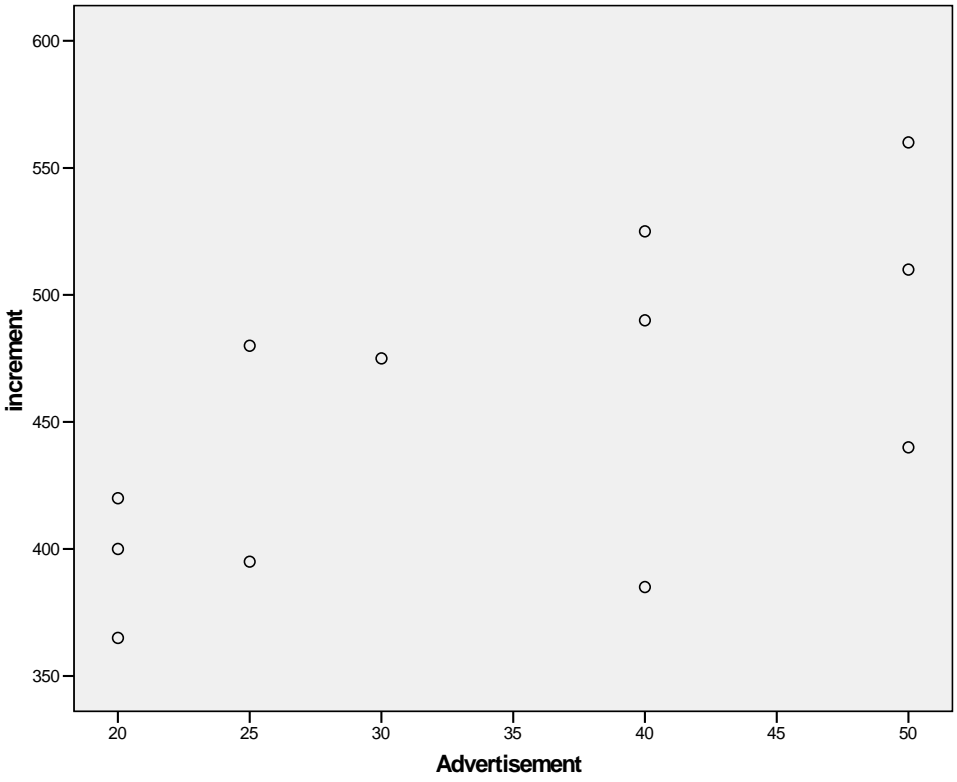

قدم اول در تحلیل رگرسیونی ساده همانند بخش ضریب همبستگی، رسم نمودار پراکنش است. نمودار پراکنش می تواند وجود یا عدم وجود رابطه خطی بین متغیرها را به خوبی نشان دهد. نمودار پراکنش را برای دو متغیر رسم کنید. نمودار پراکنش به صورت زیر خواهد شد:

نمودار پراکنش نشاندهنده رابطه نسبی دو متغیر است. یعنی به نظر می رسد y با x رابطه خطی دارد.

مرحلهٔ بعد پیدا کردن برآورد ضریبهای معادله خط رگرسیون (β,α) است.

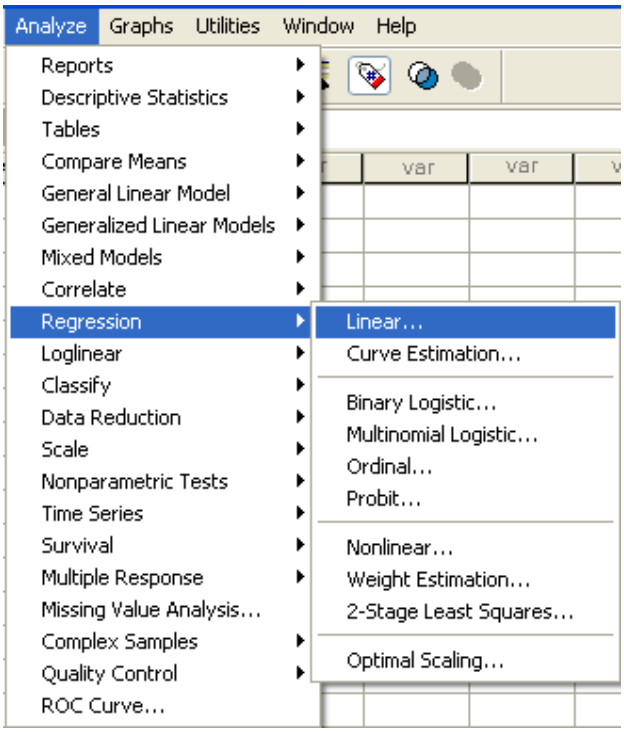

برای انجام تحلیل رگرسیونی به صورت کامل مسیر زیر را طی کنید:

www.GhadamYar.com

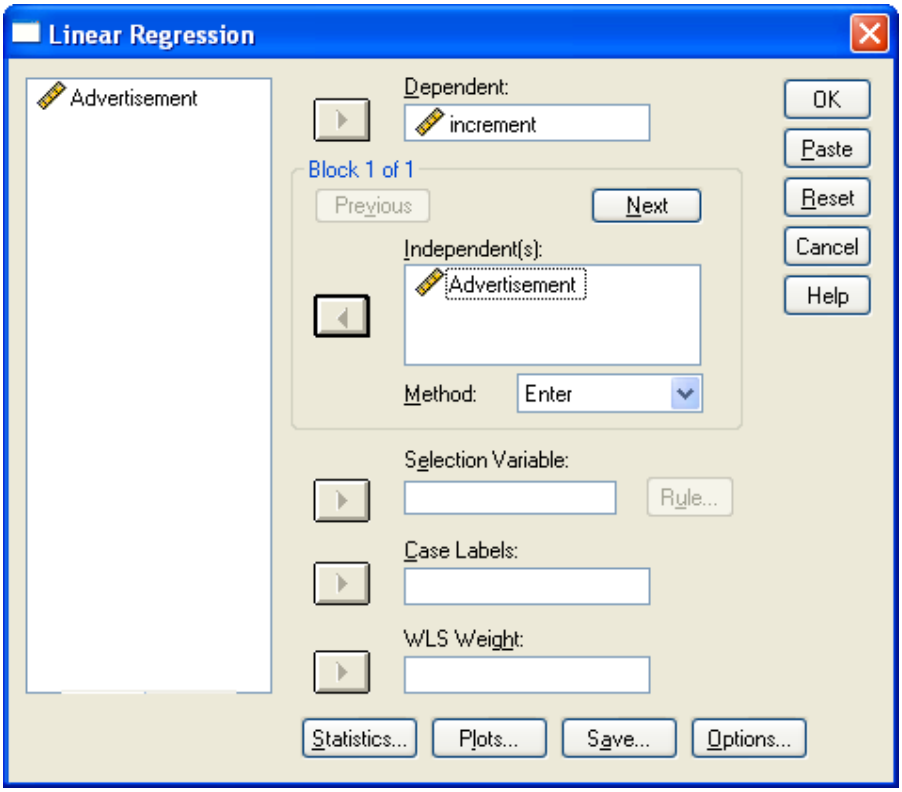

تا کادر زیر باز شود :

www.GhadamYar.com

متغیـــر increment را در قســـمت Dependent و متغیـــر Advertisement را در قســـمت Independents وارد کنید و دکمه Ok را فشار دهید، خروجی به صورت زیر خواهد بود:

Variables Entered/Removed[b]

Model	Variables Entered	Variables Removed	Method
1	TABLIGH[a]	.	Enter

a. All requested variables entered.

b. Dependent Variable: FOROOSH

Model Summary

Model	R	R Square	Adjusted R Square	Std. Error of the Estimate
1	.635[a]	.403	.343	50.226

a. Predictors: (Constant), TABLIGH

ANOVA[b]

Model		Sum of Squares	df	Mean Square	F	Sig.
1	Regression	17030.04	1	17030.044	6.751	.027[a]
	Residual	25226.21	10	2522.621		
	Total	42256.25	11			

a. Predictors: (Constant), TABLIGH

b. Dependent Variable: FOROOSH

Coefficients[a]

Model		Unstandardized Coefficients		Standardized Coefficients	t	Sig.
		B	Std. Error	Beta		
1	(Constant)	343.706	44.766		7.678	.000
	TABLIGH	3.221	1.240	.635	2.598	.027

a. Dependent Variable: FOROOSH

جدول دوم، حاوی اطلاعاتی در مورد کارایی مدل است. هر چه مقدار (Adjust R Square) یا R Square به یک نزدیکتر باشد مدل کاراتر است. در این مثال مقدار R Square چندان زیاد نیست.

www.GhadamYar.com

جدول سوم، جدول اصلی تحلیل رگرسیونی است. آزمون صورت گرفته به آزمون معناداری خط رگرسیون مشهور است. اگر نتیجه آزمون رد فرض H_0 باشد (.sig کمتر از 0.05 باشد) خط رگرسیون معنادار است.(که در این مورد رگرسیون با معنی است.)

جدول چهارم، جدول ضرایب خط رگرسیونی است و آزمون های صورت گرفته هم، آزمون برابری این ضرایب با صفر می باشد که در صورت رد شدن آزمون، ضرایب مخالف صفر خواهند بود (یا به عبارتی این ضرایب در خط رگرسیون وجود دارند و بی معنی نیستند.)

- **رگرسیون چند متغیره خطی:**

اگرتعداد متغیرهای مستقل بیش از یکی باشد. مثلاً دو متغیر باشد رابطه خط رگرسیون به صورت زیر خواهد بود:

$$y = \alpha + \beta_1 x_1 + \beta_2 x_2 + \varepsilon$$

و هدف پیدا کردن برآورد ضرایب فوق است.

فرض کنید در مساله قبل طبق تجارب گذشته حدس می زنیم که میزان فروش هفتگی علاوه بر هزینه تبلیغ به فاصله فروشگاه تا میدان مرکزی شهر هم بستگی دارد. داده های زیر فاصله ۱۲ فروشگاه مربوطه از مرکز شهر بر حسب کیلومتر است:

۴/۲	۳/۱	۰/۷	۲/۴	۸/۳	۷/۱	۲/۶	۳/۴	۵/۳	۹/۴	۰/۲	۶/۳

داده ها را در ستون جدیدی وارد کنید:

www.GhadamYar.com

Advertisement	increment	distance
40	385	4.20
20	400	3.10
25	395	.70
20	365	2.40
30	475	8.30
50	440	7.10
40	490	2.60
20	420	3.40
50	560	5.30
40	525	9.40
25	480	.20
50	510	6.30

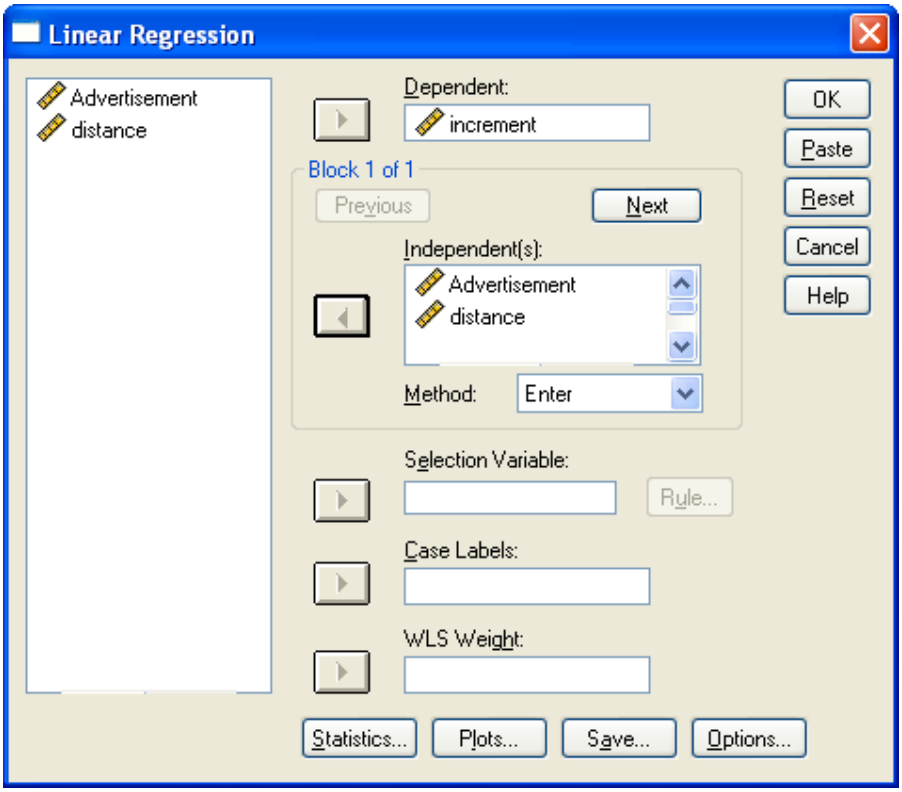

مسیری که باید طی کنیم همان مسیر قبلی است اما این بار در کادر تحلیل رگرسیونی متغیر مستقل دوم را هم اضافه می کنیم:

www.GhadamYar.com

خروجی در این حالت به صورت زیر خواهد بود:

Variables Entered/Removed[b]

Model	Variables Entered	Variables Removed	Method
1	FASELE, TABLIGH[a]	.	Enter

a. All requested variables entered.

b. Dependent Variable: FOROOSH

Model Summary

Model	R	R Square	Adjusted R Square	Std. Error of the Estimate
1	.650[a]	.422	.294	52.079

a. Predictors: (Constant), FASELE, TABLIGH

ANOVA[b]

Model		Sum of Squares	df	Mean Square	F	Sig.
1	Regression	17846.45	2	8923.223	3.290	.085[a]
	Residual	24409.80	9	2712.201		
	Total	42256.25	11			

a. Predictors: (Constant), FASELE, TABLIGH

b. Dependent Variable: FOROOSH

Coefficients[a]

Model		Unstandardized Coefficients		Standardized Coefficients	t	Sig.
		B	Std. Error	Beta		
1	(Constant)	344.412	46.436		7.417	.000
	TABLIGH	2.736	1.560	.539	1.754	.113
	FASELE	3.592	6.546	.169	.549	.597

a. Dependent Variable: FOROOSH

www.GhadamYar.com